Aralık 3, 2018

Elektrik Devrelerinin Temelleri

Teslim tarihi: 26 Aralık, Salı, 12:30

Aşağıda verilen devrelerJ. O. Attia, “Electronics and Circuit Analysis using MATLAB” isimli kitabın 4. Bölümündeki sorulardan alınmıştır. Devrelerin çözümlerini bilgisayar yardımıyla bulmanız isteniyor. Bu amaç için MATLAB®’de amaca uygun m-file oluşturup, çözümleri belirlemeniz bekleniyor.

Elde ettiğiniz sonuçları bir rapor ile sunacaksınız. Raporunuzda devreye ilişkin elde ettiğiniz denklemler ve nümerik çözümlere ilişkin grafikler bulunmalı. Nümerik çözümlerin devre elemanlarına ilişkin parametreler ve kaynak değerleri ile nasıl değiştiğnin irdelenmesinin (örneğin farklı direnç değerleri, kaynak değerleri ile çözümlerin nasıl değiştiği) yapılması istenmektedir.

1-

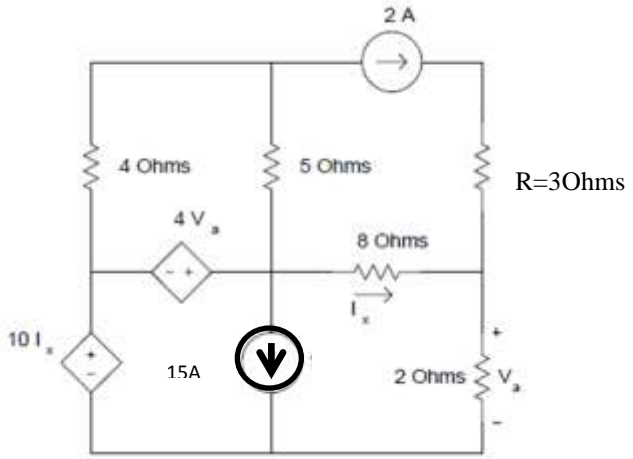

a) Verilen devre için ilişkin düğüm gerilimleri yöntemine ilişkin denklemleri elde ediniz ve bu denklemlerden yararlanarak devreyi çözmek için MATLAB®’de uygun m-file oluşturunuz.

b) R direncinin değeri 3-18 Ohm arasında değişirken bu direncin harcadığı gücün değişimini çizdiriniz. (ipucu: MATLAB®’in plot ve hold on komutlarından yararlanınız.)

c) 2 A değerindeki akım kaynağı yerine 2cos4tA değerinde bir kaynak olsaydı t=200 sn'ye kadar R direncinin gerilimi nasıl değişirdi, çizdiriniz ve yorumlayınız.

2-

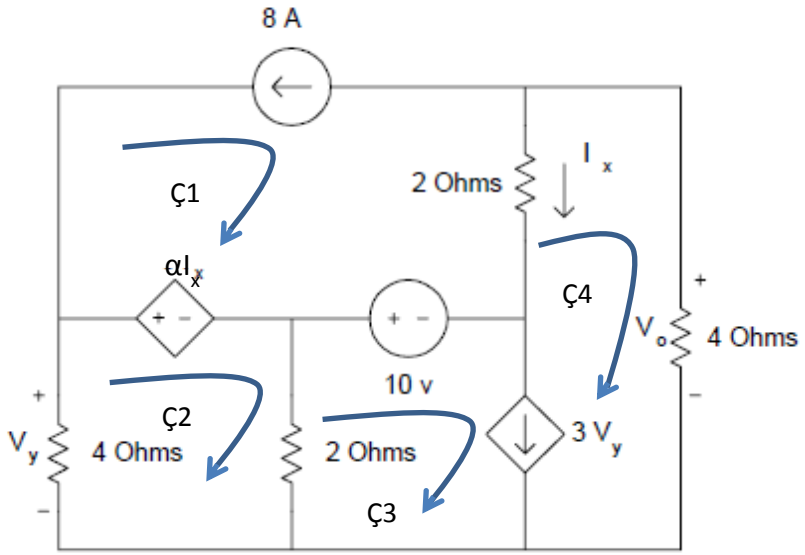

a) Verilen devre için çevre akımları yöntemine ilişkin denklemleri yazınız ve bu denklemlerden yararlanarak devreyi çözmek için MATLAB®'de uygun m-file oluşturunuz.

b) α parametresinin değerini 6-20 arasında değiştirirken gerilim kontrollü akım kaynağının gerilimini nasıl etkilediğini bir grafik ile gösteriniz.

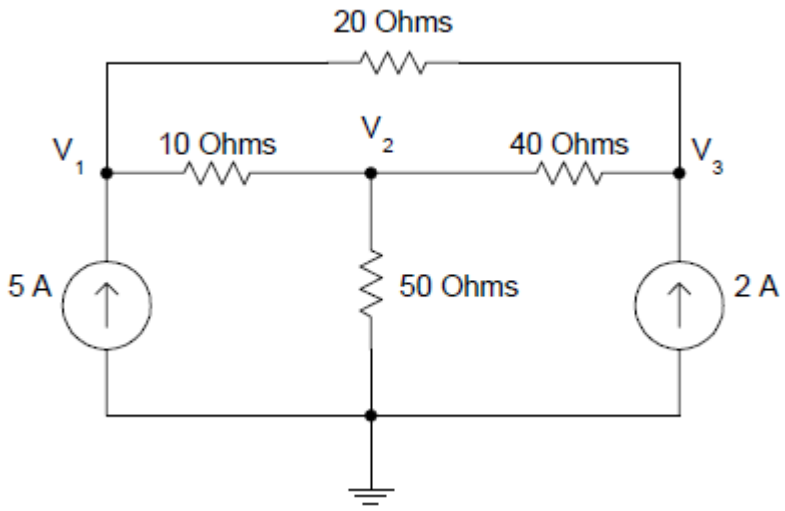

Şekildeki devreye ilişkin düğüm gerilimleri yöntemine dair denklemler:

Örnek: Şekilde verilen devrenin düğüm gerilimleri yöntemine ilişkin denklemler ve bu denklemlerein çözümü için ilgili örnek m-file

$$G_1(e_1-e_2)+G_2(e_1-e_3)-i_{k1}=0$$
$$-G_1(e_1-e_2)+G_3(e_2)+G_4(e_2-e_3)=0$$
$$-G_2(e_1-e_3)-G_4(e_2-e_3)-i_{k2}=0$$

```
%%%düğüm gerilimleri yöntemi ile devre çözümü%%%%
clear;
%%%devre parametreleri%%%%%
G1=0.1; G2=0.05; G3=0.02;G4=0.025;
%%%kaynak değerleri%%%
ik_1=5; ik_2=2;
%%%%çözülecek düğüm gerilimleri yöntemine ilişkin
denklemler%%%
ik=[ik_1;
      0;
    ik_2]
e=inv([G1+G2     -G1      -G2;
        -G1   G1+G3+G4   -G4;
        -G2      -G4      G2+G4])*ik;
 dugum_gerilimleri=[e(1,1);
                    e(2,1);
                    e(3,1)]
%%%% tüm eleman gerilimleri%%%%
 vr1=e(1,1)-e(2,1);
 vr2=e(1,1)-e(3,1);
 vr3=e(2,1);
 vr4=e(2,1)-e(3,1);
 vk1=-e(1,1);
 vk2=-e(3,1);
eleman_gerilimleri=[vr1;
                    vr2;
                    vr3;
                    vr4;
                    vk1;
                    vk2]
%%%%tüm eleman akımları%%%
eleman_akimlari=[G1 0  0  0  0  0;
                 0  G2 0  0  0  0;
                 0  0  G3 0  0  0;
                 0  0  0  G4 0  0;
                 0  0  0  0  1  0;
                 0  0  0  0  0  1]*[vr1;
                                    vr2;
```

```
                                        vr3;
                                        vr4;
                                        ik_1;
                                        ik_2];
%%%%%%tellegen teoremi%%%%%
 toplam_guc=eleman_akimlari'*eleman_gerilimleri
```

Sonuçlar:

```
>> eleman_akimlari

eleman_akimlari =

    5.4286
   -0.4286
    7.0000
   -1.5714
    5.0000
    2.0000

>> eleman_gerilimleri

eleman_gerilimleri =

   54.2857
   -8.5714
  350.0000
  -62.8571
 -404.2857
 -412.8571

>> toplam_guc

toplam_guc =

  -5.9117e-12
```

```
%%%düğüm gerilimleri yöntemi ile devre çözümü%%%%
clear;
%%%devre parametreleri%%%%%
G1=0.1; G2=0.05; G3=0.02;G4=0.025;
%%%kaynak değerleri%%%
for k=1:100
ik_1=(5+0.2*k); ik_2=2;
%%%%çözülecek düğüm gerilimleri yöntemine ilişkin
denklemler%%%
ik=[ik_1;
      0;
    ik_2]
e=inv([G1+G2    -G1     -G2;
```

```
        -G1   G1+G3+G4  -G4;
        -G2     -G4      G2+G4])*ik;
 dugum_gerilimleri=[e(1,1);
                    e(2,1);
                    e(3,1)]
%%%% tüm eleman gerilimleri%%%%
 vr1=e(1,1)-e(2,1);
 vr2=e(1,1)-e(3,1);
 vr3=e(2,1);
 vr4=e(2,1)-e(3,1);
 vk1=-e(1,1);
 vk2=-e(3,1);
eleman_gerilimleri=[vr1;
                    vr2;
                    vr3;
                    vr4;
                    vk1;
                    vk2]
%%%%tüm eleman akımları%%%
eleman_akimlari=[G1 0  0  0  0  0;
                 0  G2 0  0  0  0;
                 0  0  G3 0  0  0;
                 0  0  0  G4 0  0;
                 0  0  0  0  1  0;
                 0  0  0  0  0  1]*[vr1;
                                   vr2;
                                   vr3;
                                   vr4;
                                   ik_1;
                                   ik_2];
plot(vr1,k), hold on
end
```

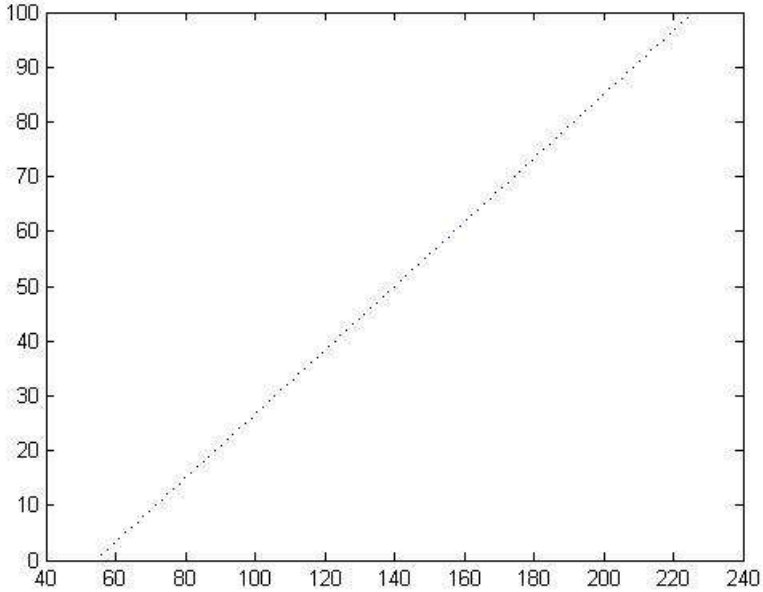
100
90
80
70
60
50
40
30
20
10
0
40
60
80
100
120
140
160
180
200
220
240